設計與科技科 - 等角圖

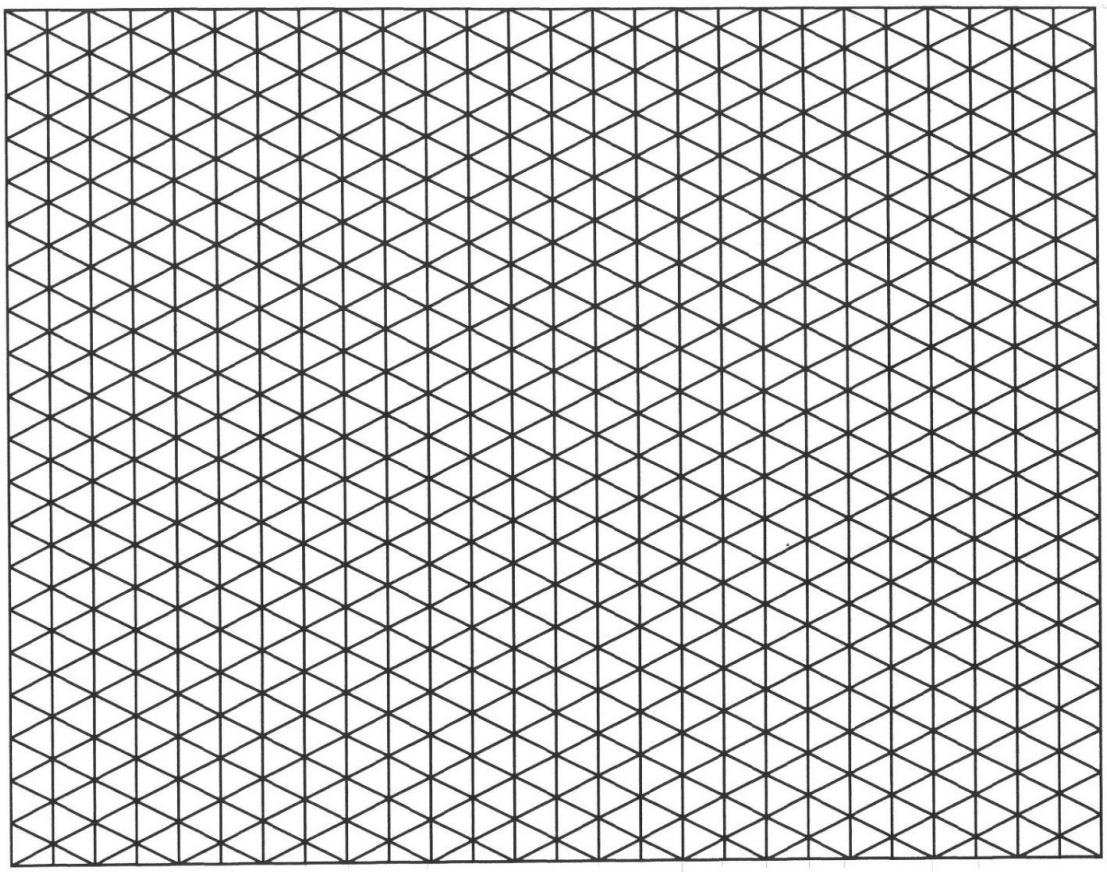

1 以等角圖的繪畫方法畫出3個立方體 。

(a) 3x3x3

(b) 9x9x9

(c) 5×7×13

2.

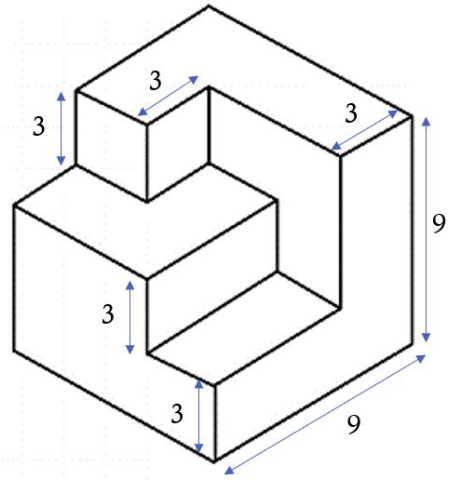

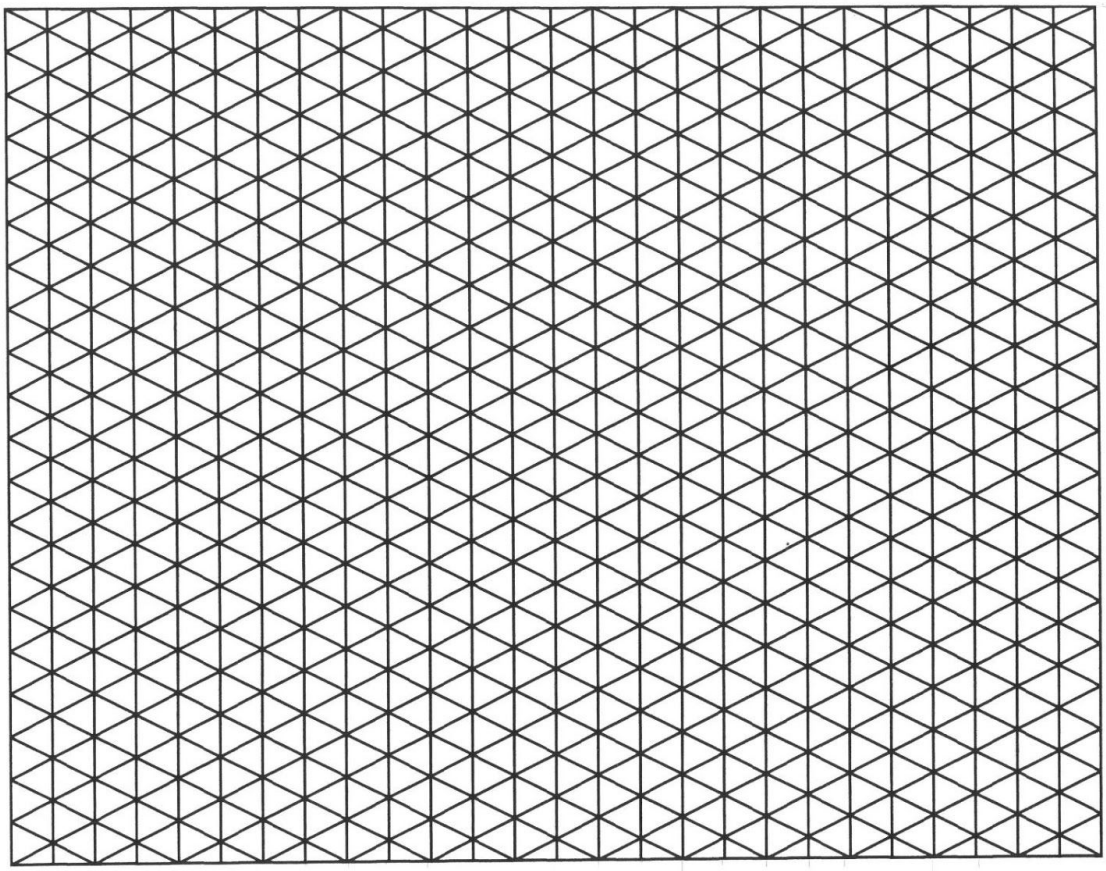

以方盒法畫出以下圖形。

設計與科技科 - 等角圖

3.

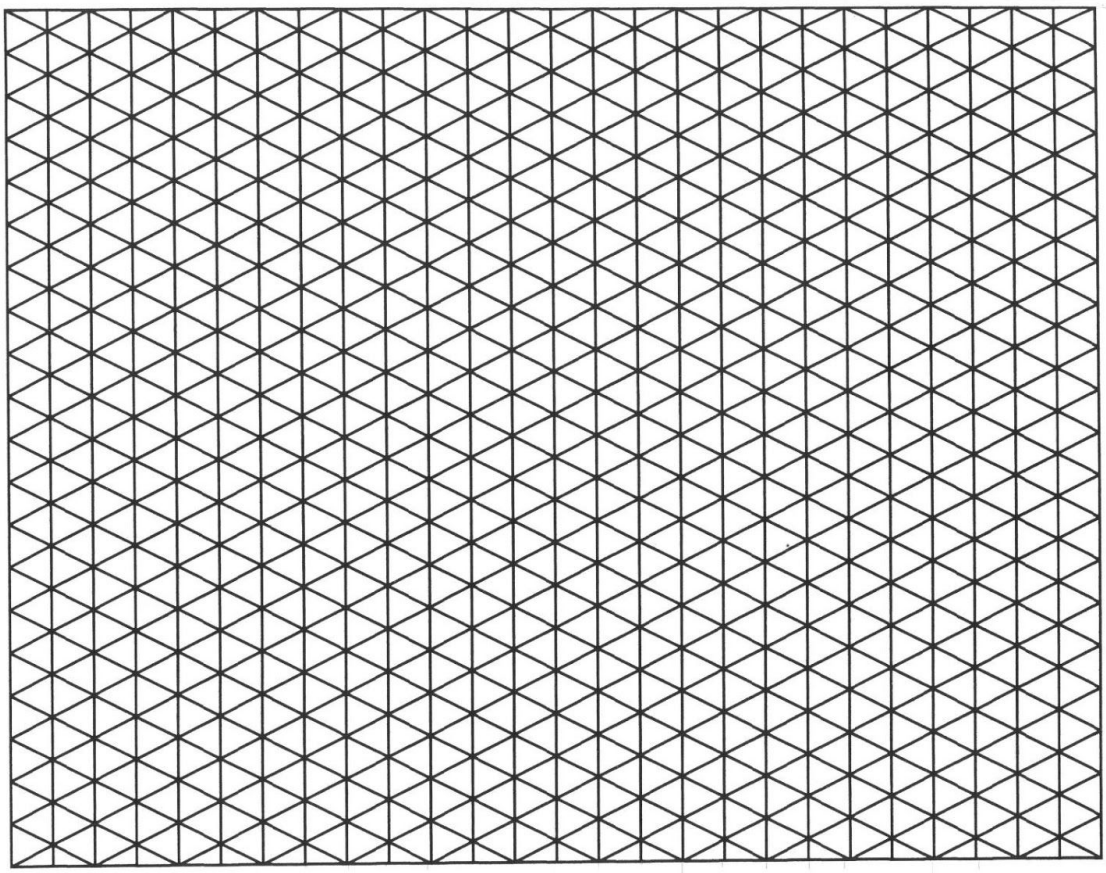

繪畫出 ATEC 立體字母的等角圖 (各字母的長×闊×高為9x3x9) 。

4.

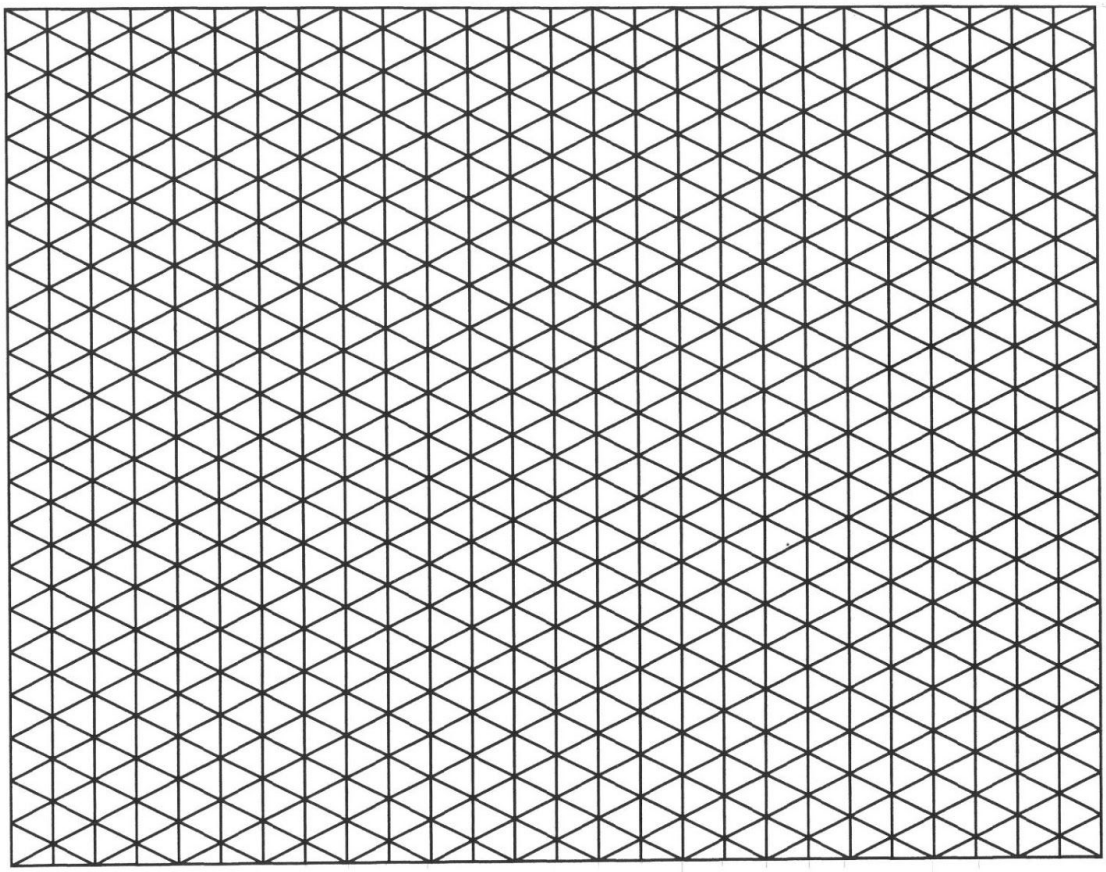

繪畫出自己英文名稱的等角圖(6×2×8格) *(長×闊×高) 。